académie Grenoble
direction des services départementaux de l'éducation nationale Isère
éducation nationale

SEMAINE DES MATHEMATIQUES

ENIGME 5 – CYCLE 1

Empilements de plinths

Niveau 1

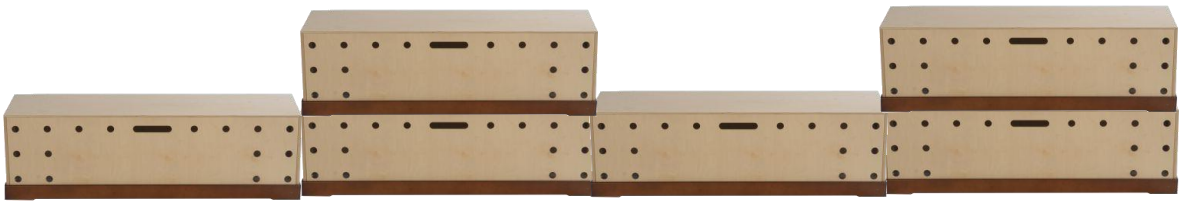

Entoure l'image que l'on va placer ensuite.

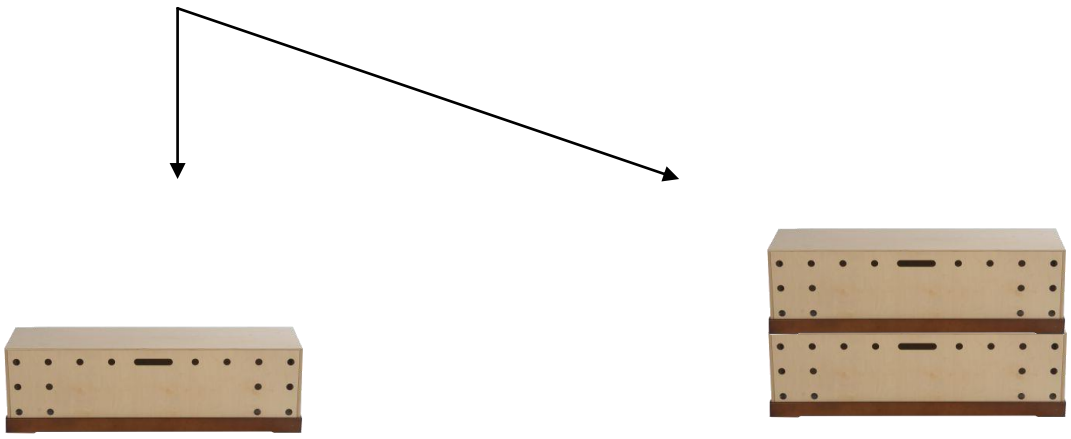

académie Grenoble
direction des services départementaux de l'éducation nationale Isère
éducation nationale

Empilements de plinths

Niveau 2

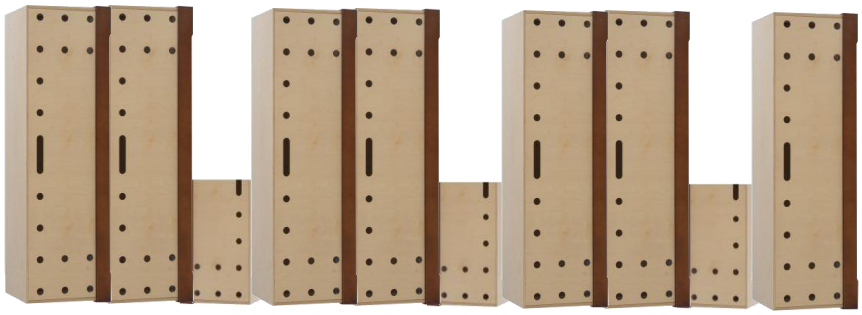

Quel plinth va-t-on placer ensuite ?

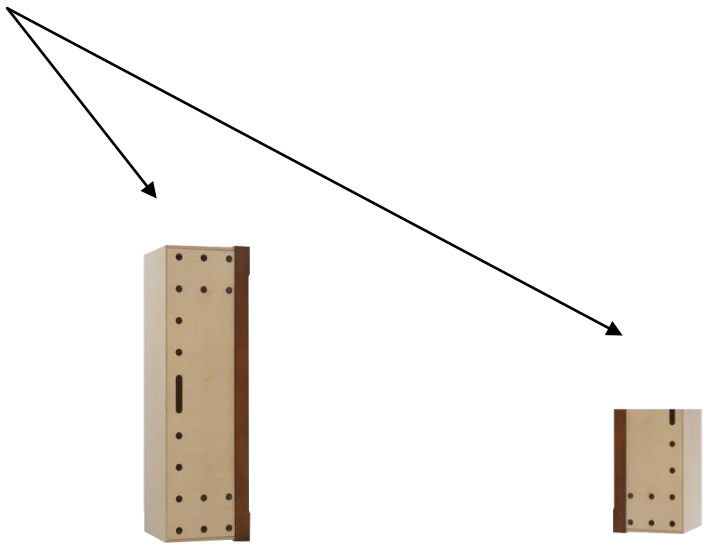

académie Grenoble
direction des services départementaux de l'éducation nationale Isère
éducation nationale

Empilements de plinths

Niveau 3

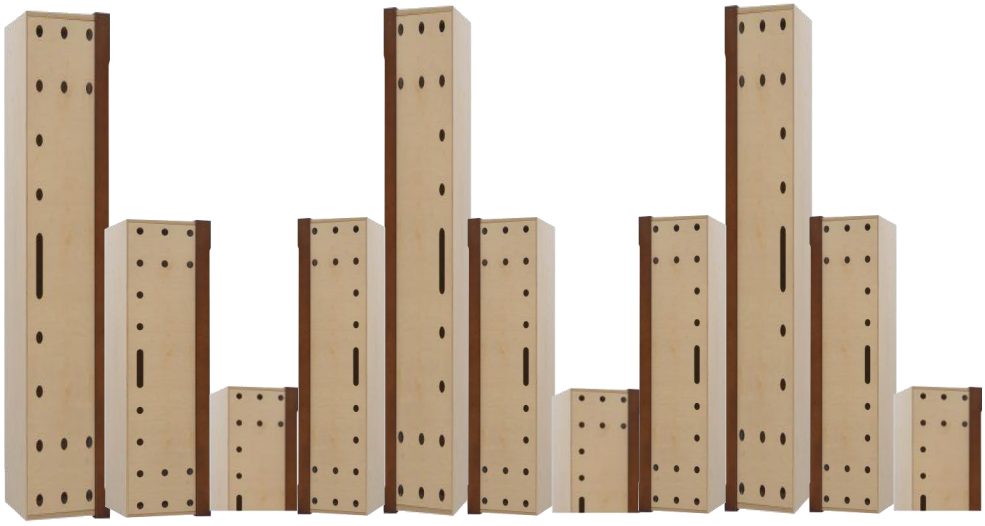

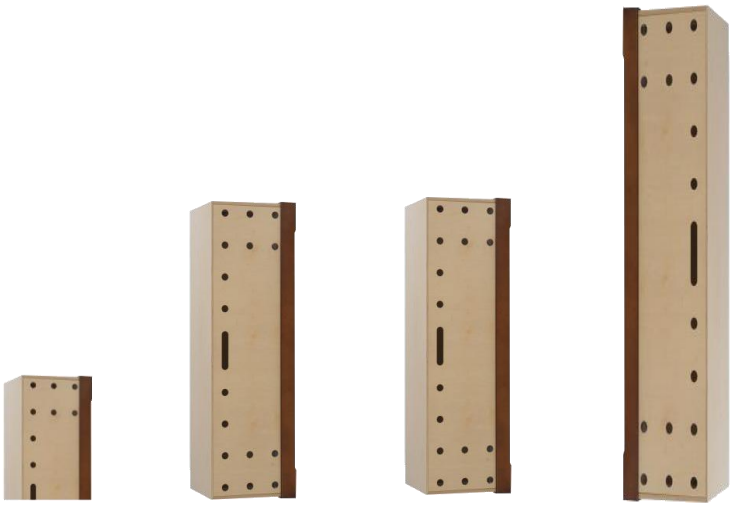

A toi de continuer en utilisant les 4 plinths ci-dessous :